# 112 年度自辦職前移地訓練

# 直播網拍實務經營(苗栗)第 1 期甄試 筆試考卷

選擇題(單選題) /智力測驗 25 題/專業科目 25 題/一題 2 分

**智力測驗(共 25 題)**

1. 下列選項「 」中的字，哪一個用字正確？
   (A)面目猙「擰」 (B)砥「勵」志節 (C)「漠」視人權 (D)分「豪」不差。
2. 下列各「 」中的字，哪一組的讀音完全相同？
   (A)威「嚇」/驚「嚇」 (B)門「縫」/「縫」紉
   (C)「匹」配/布「匹」 (D)「背」負/「背」叛。
3. (甲)騎□難下 (乙)亡□補牢 (丙)□□為奸 (丁)□耳東風 (戊)殺□儆□ (己)金□脫殼。上述的動物成語中，「不含」十二生肖的是哪些？ (A)丙丁 (B)甲丁 (C)丙己 (D)乙戊。
4. 下列「 」中的字，何組讀音相同？
   (A)閃「爍」/眾口「鑠」金 (B)氣勢「磅」礴/遭人毀「謗」
   (C) 「滲」水極快/「摻」雜多種色彩 (D)「攝」影/「躡」手「躡」腳。
5. 下列「」中的注音寫成國字後，何者字形相同?
   (A)學業成「ㄩㄧ」/「ㄩㄧ」習難改 (B)興利除「ㄅㄧˋ」/有利無「ㄅㄧˋ」
   (C)同舟共「ㄩㄧˋ」/光風「ㄩㄧˋ」月 (D)樂不可「ㄓ」/形單影「ㄓ」。
6. 「浮雲□日/貪污舞□/塑膠貨□/一刀□命」 以上詞語中的缺空處，依序應填入下列哪些字？
   (A) 敝/幣/弊/蔽 (B) 蔽/弊/幣/斃 (C) 敝/幣/弊/斃 (D) 蔽/斃/幣/弊。
7. 小惠和小華比賽賽跑，小華時速為 15 公里，小惠為每分鐘 150 公尺；若已知全程為 5000 公尺，則請問當小華抵達終點時，小惠距離終點還有多少公尺？
   (A) 1,000 (B) 1,500 (C) 2,000 (D) 2,500 公尺
8. 一群獵人在小屋裡開會，耳旁皆跟著自己帶來的獵狗。若已知屋內共有 25 個頭，90 條腿，則屋內共有幾隻獵狗？ (A) 18 (B) 20 (C) 22 (D) 24 隻
9. 已知有甲乙兩杯糖水，甲杯濃度為 18%，乙杯為 14%若現在要調配出 16%的糖水，甲乙兩杯糖水取用的比例為多少？(A) 1：1 (B) 1：2 (C) 1：3 (D) 1：4
10. .____之於大砲，好比子彈之於____
    (A) 砲彈…手槍 (B) 投石器…火藥 (C) 彈弓…飛機 (D) 弓箭…大刀
11. ____之於瀆職，好比清廉之於____
    (A) 升官…記過 (B) 稱職…貪污 (C) 彈劾…賄賂 (D) 申誡…罷免

12. 地震之於____，好比____之於人禍

（A）搖晃…下雪　（B）天災…下雪　（C）震動…戰爭　（D）天災…戰爭

13. 0　1　1　2　____　5　8　（A）0　（B）1　（C）2　（D）3

14. 3　6　9　18　15　____　33　69　39　（A）13　（B）21　（C）22　（D）25

15. 1　2　2　4　____　32　256　（A）0　（B）1　（C）6　（D）8

16.

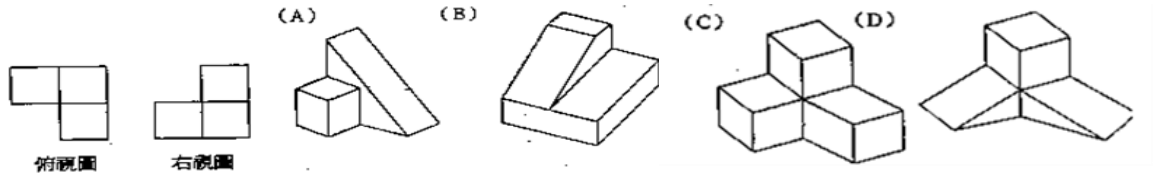


17.

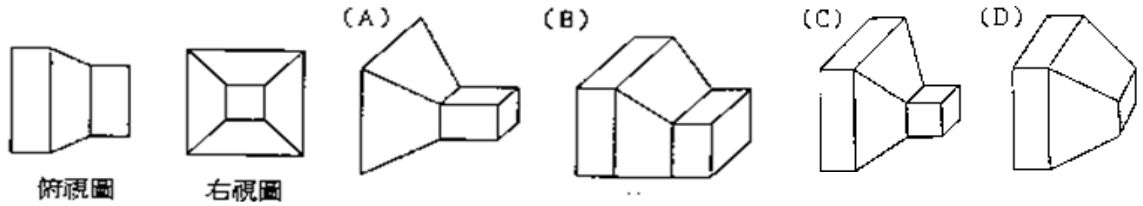


18. 有一二位數，已知個位數和十位數數字和為 11，若將個位數數字和十位數數字交換，可得一新的二位數，此新二位數為原來的二位數的 2 倍多 7。請問此新數為多少？

（A）38　（B）83　（C）56　（D）65

19. 柳無蔭心柳成插秧　(A)柳　(B)蔭　(C)插　(D)秧

20. 屏虎不類成貓反畫犬　(A)貓　(B)虎　(C)畫　(D)類

21. 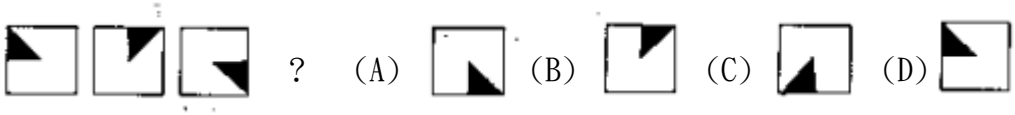


22. (A)圓滾滾的貢丸／(B)在鍋中不住的掙扎／(C)美味香氣／(D)令人不禁食指大動

23. (A)一顆顆碩大的西瓜／(B)高掛在樹上／(C)鮮紅多汁的果肉／(D)令人暑氣全消

24. 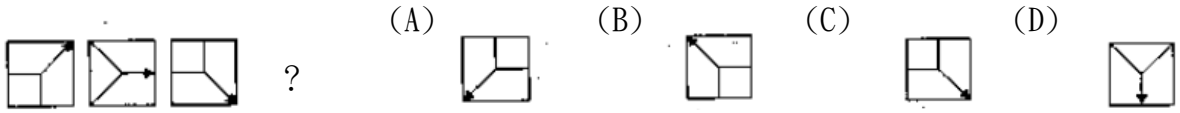


25. 下列有關經線的敘述，何者正確?

(A)通過臺北天文臺的經線，稱為本初經線　(B)經線的長度都一樣長

(C)地表上和赤道平行的線，稱為經線　(D)本初經線平分地球為南、北半球

**背面還有試題**

**專業科目(共 25 題)**

26. 下列何種軟體製作有複合字體(字體集)的使用？
(A)Illustrator (B)InDesign (C)FreeHand (D)CorelDraw。
27. 直排設計的書刊通常屬於 (A)左開書 (B)右開書 (C)上開書 (D)下開書。
28. 下列何種檔案格式無法使用 Photoshop 軟體來開啟？
(A)EPS (B)PSD (C)PDF (D)DOC。
29. 下列何種軟體沒有具備類似『輸出前集檔』蒐集檔案物件功能？
(A)AutoCad (B)PowerPoint (C)CorelDraw (D)Indesign。
30. Photoshop 軟體中，若要將文字圖層轉換為一般圖層，應經由何項指令來完成？
(A)點陣化 (B)色彩增值 (C)向量化 (D)銳利化。
31. 在 Pho toshop 使用選取的工具時，以下敘述何者為非？
(A)只能用同一工具(矩形選取工具、圓形選取工 具、套索) 進行選取想要的範圍
(B)套索工具也是屬於選取的功能之一
(C)矩形和圓形的選取工具在選取範圍時可以切換使用
(D)可以切換不同的工具(套索、魔術棒… )來選取想要的範圍。
32. 在 Photoshop 產生漸層的作法，以下敘述何者為非？
(A)只有在 RGB 色彩模式下，漸層功能才有作用 (B)可以自訂 漸層的顏色
(C)可以拖拉小菱形(色彩中點)，自由控制漸層的效果 (D)可以加入其它顏色於漸層裡。
33. 使用 Illustrator 軟體操作時，輸入幾個文字後，想要製作陰影於文字下方，以下敘述何者為非？
(A)陰影只能用黑 色的陰影 (B)可以採用效果中製作陰影的功能製作
(C)陰影離文字的距離可以自行設定 (D)陰影模糊程度可以自行 設定。
34. Adobe In Design 送檔案時可利用軟體中何項功能，可將輸出時所需要的 In Design 檔、圖檔及字體全部集中在同 一個檔案夾中(A)預檢功能 (B)封裝功能 (C)預覽功能 (D)屬性功能。
35. 以排版軟體進行圖文編輯時，單色圖以灰階色彩模式輸入，解析度應設在
(A)72-96 dpi (B)300~350dpi (C)800~1,200dpi (D)2,400~3,600dpi。
36. 一張 1024×768 像素的全彩 RGB 檔圖片，請問其檔案大小為
(A)2.25MB (B)1.25MB (C)3.25MB (D)4.25MB
37. 下列何者並非是決定影像檔案大小的因素？ (A)影像尺寸 (B)解析度 (C)色彩模式 (D)明度。
38. Windows作業系統字型通常需安裝於： (A)公事包 (B)資源回收筒 (C)控制台 (D)網路芳鄰。

39. 採用InDesign軟體，版本6.0以上製作電子書時，其工作區域應設定為？

(A)互動式PDF　(B)印刷樣式　(C)書冊　(D)數位出版。

40. 想要製作一張卡片，卡片內的圖檔想要製作成中間較白，四周較深的效果，然後將文字寫在中間較白的地方，如採用Photoshop軟體製作，以下敘述何者為非？

(A)在Photoshop的功能是屬於羽化效果

(B)羽化的效果最多只能設定至30 像素

(C)變白的作法是在做羽化後，背景色是白色時，按DEL鍵

(D)如果羽化的效果相反了，則在選取範圍後再做選取反轉的功能。

41. 在Photoshop產生漸層的作法，以下敘述何者為非？

(A)只有在RGB色彩模式下，漸層功能才有作用　(B)可以自訂漸層的顏色

(C)可以拖拉小菱形(色彩中點)，自由控制漸層的效果　(D)可以加入其它顏色於漸層裡。

42. 在Photoshop軟體內打字的敘述，何者為非？

(A)字可以水平和垂直方向輸入　(B)可以改變字體和大小

(C)字可以上色或者是上漸層色　(D)字體級數越大越清楚，與圖檔的解析度無關。

43. 使用Illustrator軟體操作時，輸入幾個文字後，想要製作陰影於文字下方，以下敘述何者為非？

(A)陰影只能用黑色的陰影　(B)可以採用效果中製作陰影的功能製作

(C)陰影離文字的距離可以自行設定　(D)陰影模糊程度可以自行設定。

44. 使用影像圖檔進行排版時，不適合使用的檔案格式為

(A)TIF檔　(B)EPS檔　(C)GIF檔　(D)PSD檔。

45. 下列何者不是影像軟體常見的副檔名？(A)TIFF　(B)JPEG　(C)PSD　(D)HSB。

46. 下列軟體中皆有文字輸入與編排的功能，但哪個軟體不適合進行高解析度的文字排版

(A)Photoshop　(B)CoreIDRAW　(C)Illustrator　(D)InDesign。

47. 副檔名預設為.psd表示此檔案屬於

(A)網頁專用格式　(B)圖像檔案格式　(C)純文字檔格式　(D)向量檔案格式。

48. 在Windows 系統下的排版編輯軟體而言，通常「剪下」的快速鍵為何？

(A)CTRL+X　(B)CTRL+V　(C)CTRL+A　(D)CTRL+C。

49. 下列檔案格式並非圖型檔所使用的範圍？ (A)BMP　(B)JPG　(C)PPT　(D)GIF。

50. 下列何種檔案格式無法使用Photoshop軟體來開啟？(A)DOC　(B)EPS　(C)PSD　(D)PDF。。

**交卷時請連同答案卷一起繳回**

# 勞　動　部　勞　動　力　發　展　署

## 1　1　2　年　自　辦　職　前　移　地　訓　練

筆試答案卷

**班別：直播網拍實務經營(苗栗)第 1 期** 號碼：　　姓名:

| 1 | 2 | 3 | 4 | 5 | 6 | 7 | 8 | 9 | 10 |
|---|---|---|---|---|---|---|---|---|---|
| C | C | C | A | B | D | C | B | A | A |
| 11 | 12 | 13 | 14 | 15 | 16 | 17 | 18 | 19 | 20 |
| B | D | D | B | D | C | C | B | D | A |
| 21 | 22 | 23 | 24 | 25 | 26 | 27 | 28 | 29 | 30 |
| C | B | B | D | B | B | B | D | B | A |
| 31 | 32 | 33 | 34 | 35 | 36 | 37 | 38 | 39 | 40 |
| A | A | A | B | B | A | D | C | D | B |
| 41 | 42 | 43 | 44 | 45 | 46 | 47 | 48 | 49 | 50 |
| A | D | A | C | D | A | B | A | C | A |

**錄取名單將於甄試後 5 個工作天下午五時前公告於本分署網頁**